Kuldīgas Tehnoloģiju un tūrisma tehnikums

Kontroljautājumi Automobiļu remontā

4. kursa automehāniķiem , mācību priekšmetā

„ Automobiļu remonts„

skolotājs Ivars Asnis 15.12.2014.

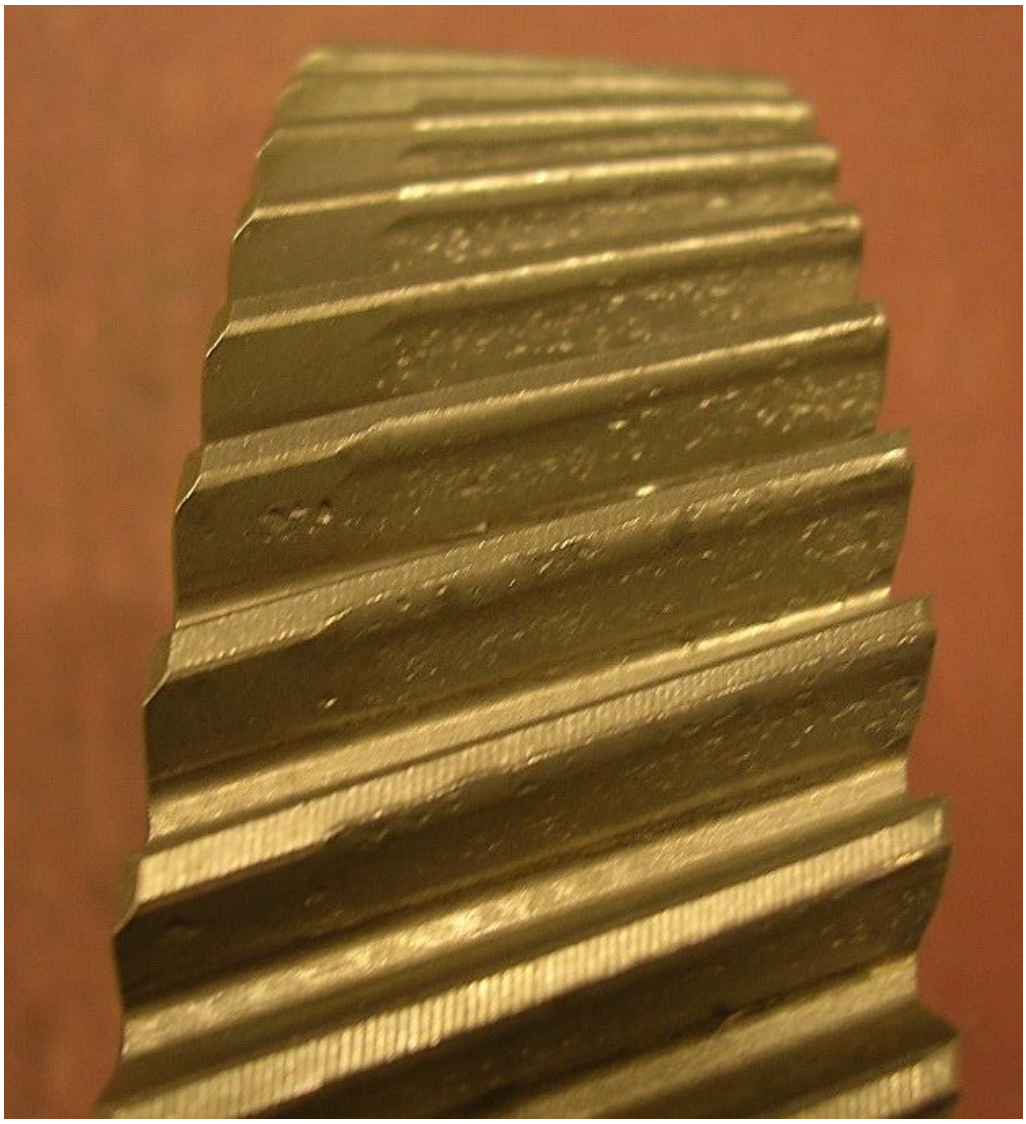

1.Attēls

Kā sauc šo detaļu un kāda rakstura bojājumus varam konstatēt?

_____

_____

_____

Vai redzamie bojājumi pieļauj tālāku ekspluatāciju?_____

_____

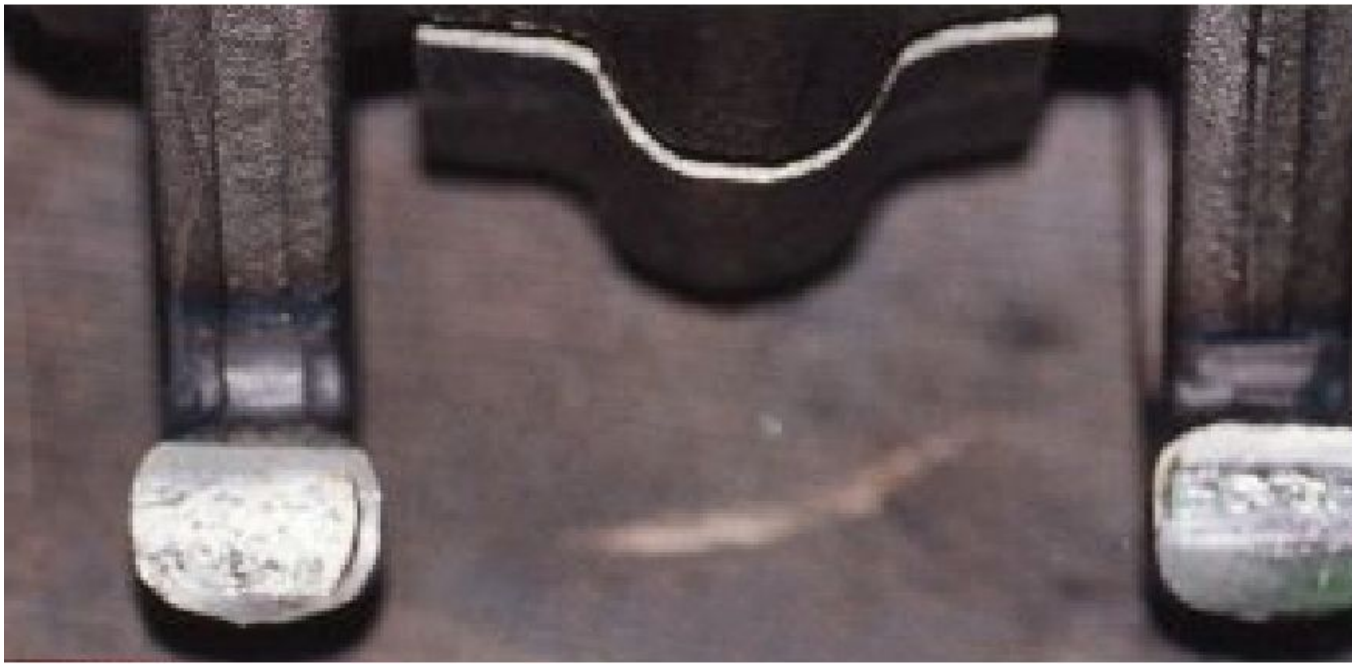

2.Attēls

Kā sauc šo detaļu un kāda rakstura bojājumus varam konstatēt?

_____

_____

_____

Vai redzamie bojājumi pieļauj tālāku ekspluatāciju?_____

_____

_____

_____

_____

_____

_____

_____

_____

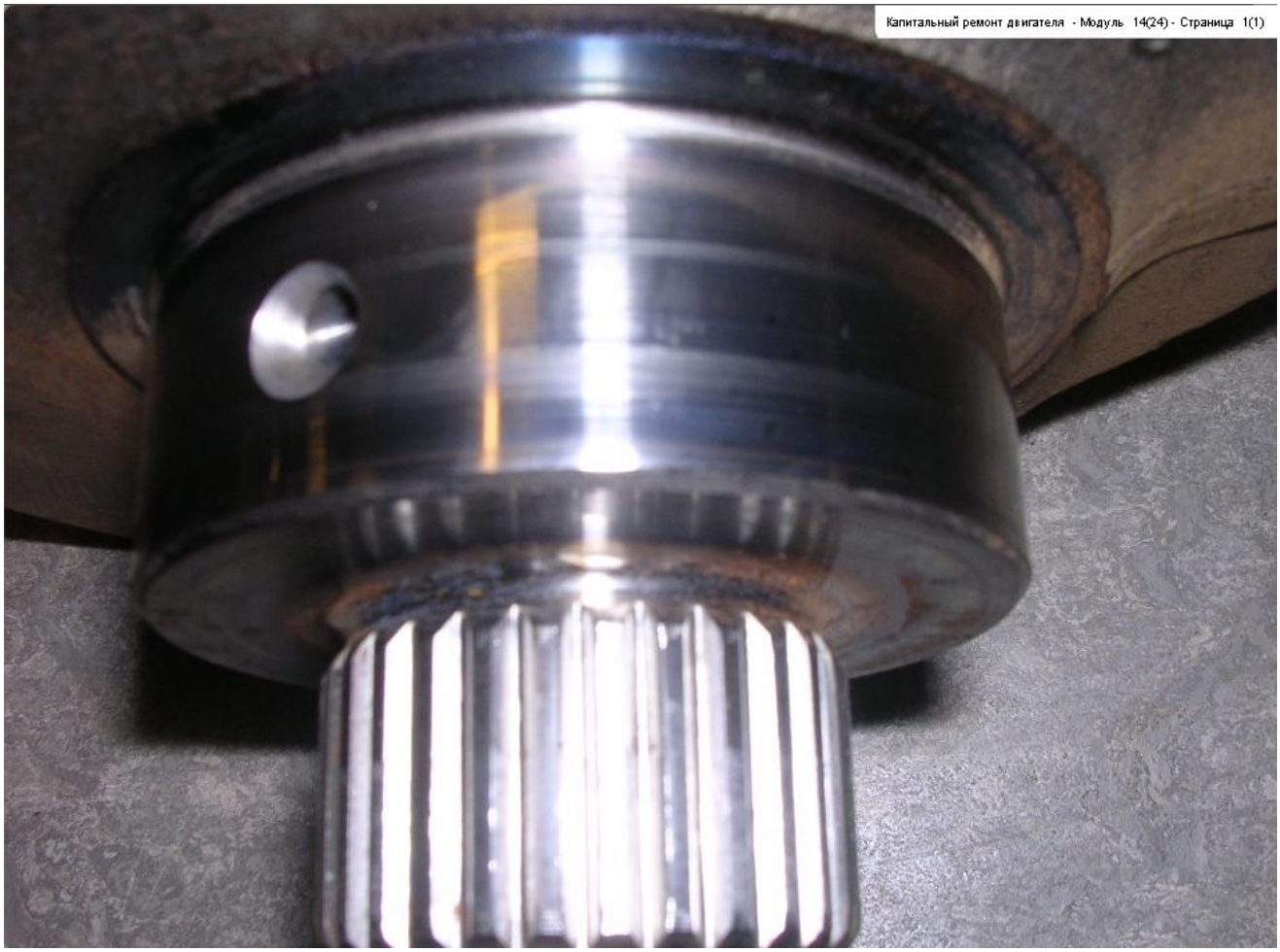

3.Attēls

Kā sauc šo detaļu un kāda rakstura bojājumus varam konstatēt?

_____

_____

_____

Vai redzamie bojājumi pieļauj tālāku ekspluatāciju?_____

_____

_____

_____

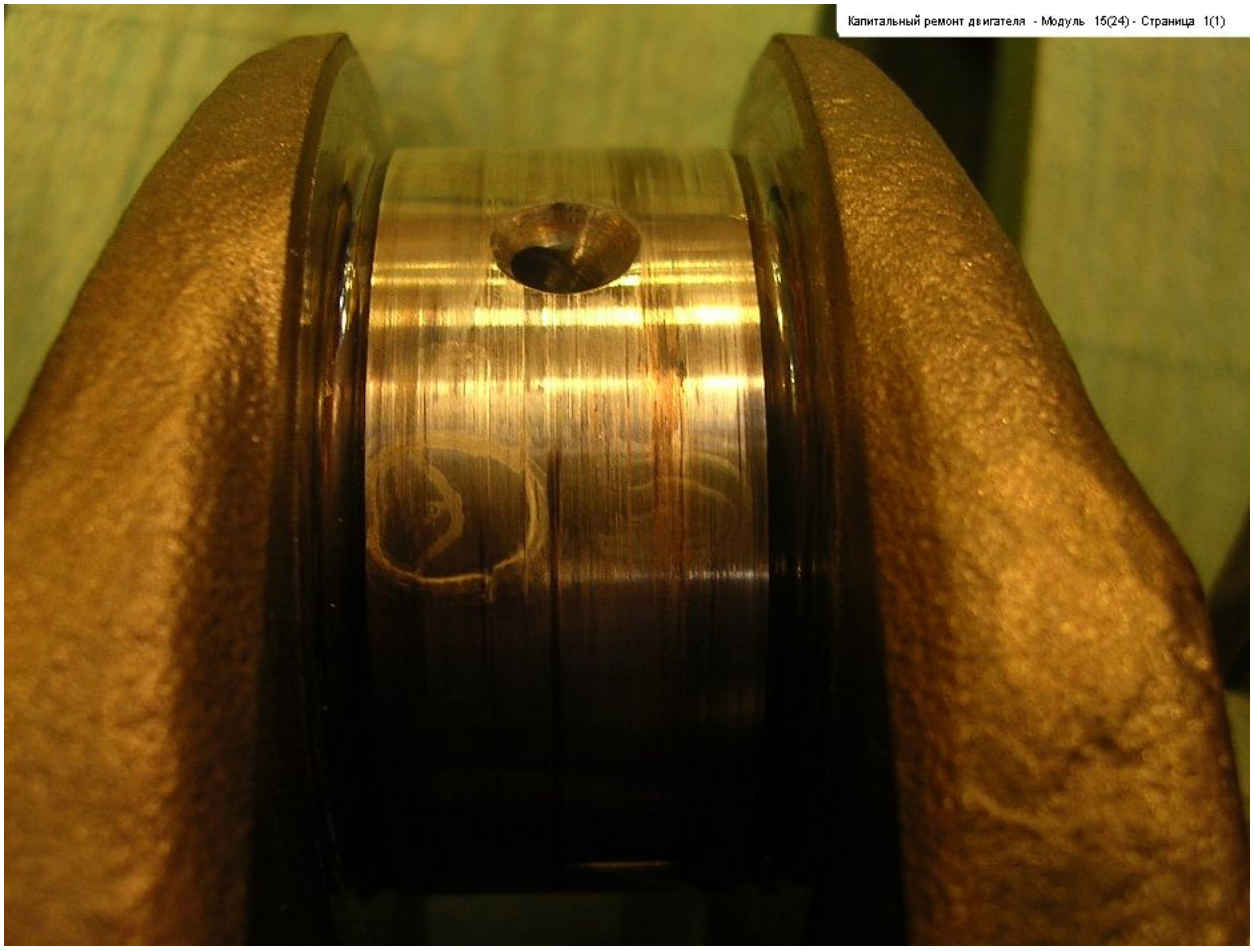

4.Attēls

Kā sauc šo detaļu un kāda rakstura bojājumus varam konstatēt?

_____

_____

_____

Vai redzamie bojājumi pieļauj tālāku ekspluatāciju?_____

_____

_____

_____

_____

_____

_____

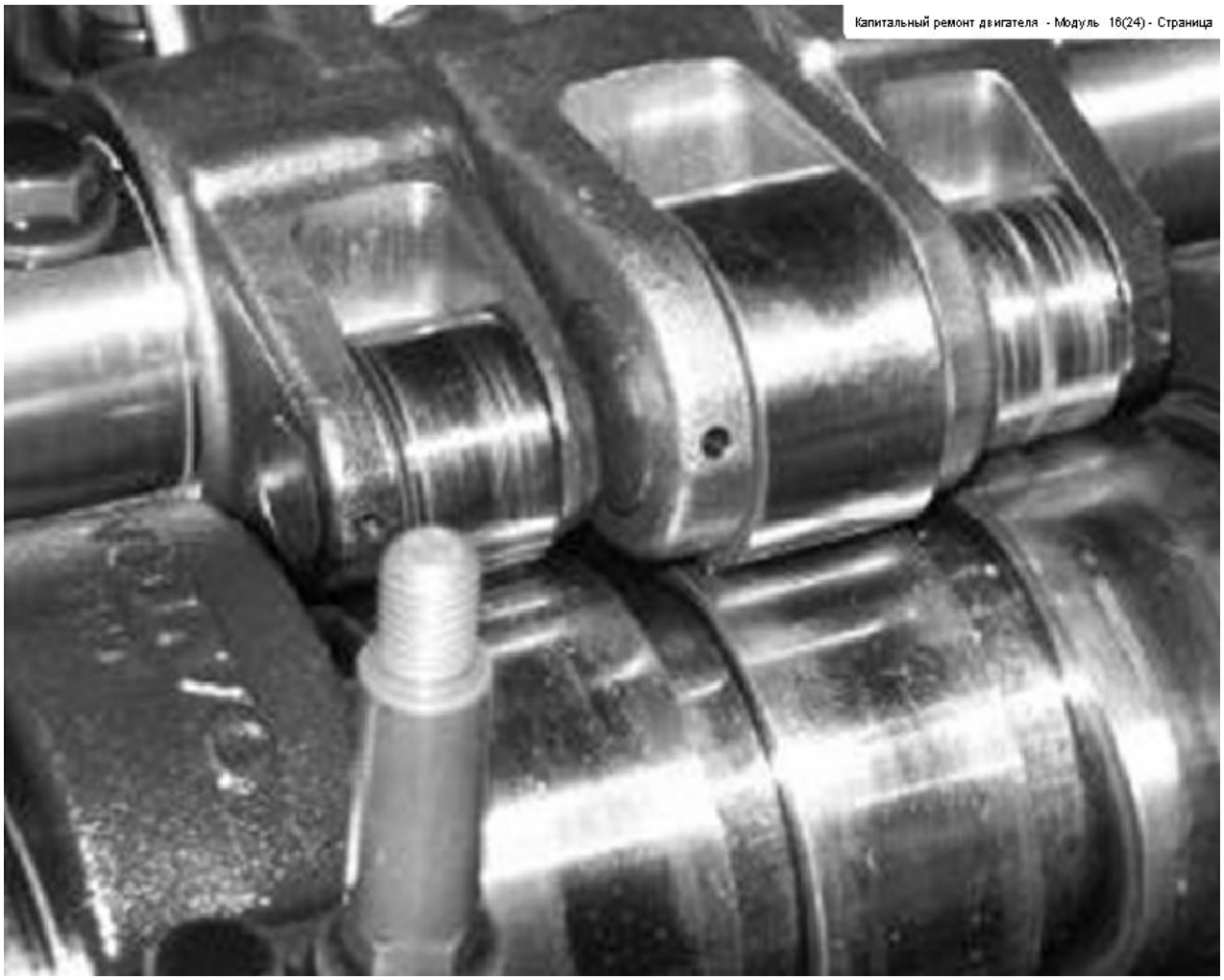

5.Attēls

Kā sauc šo detaļu un kāda rakstura bojājumus varam konstatēt?

_____

_____

_____

Vai redzamie bojājumi pieļauj tālāku ekspluatāciju?_____

_____

_____

_____

_____

_____

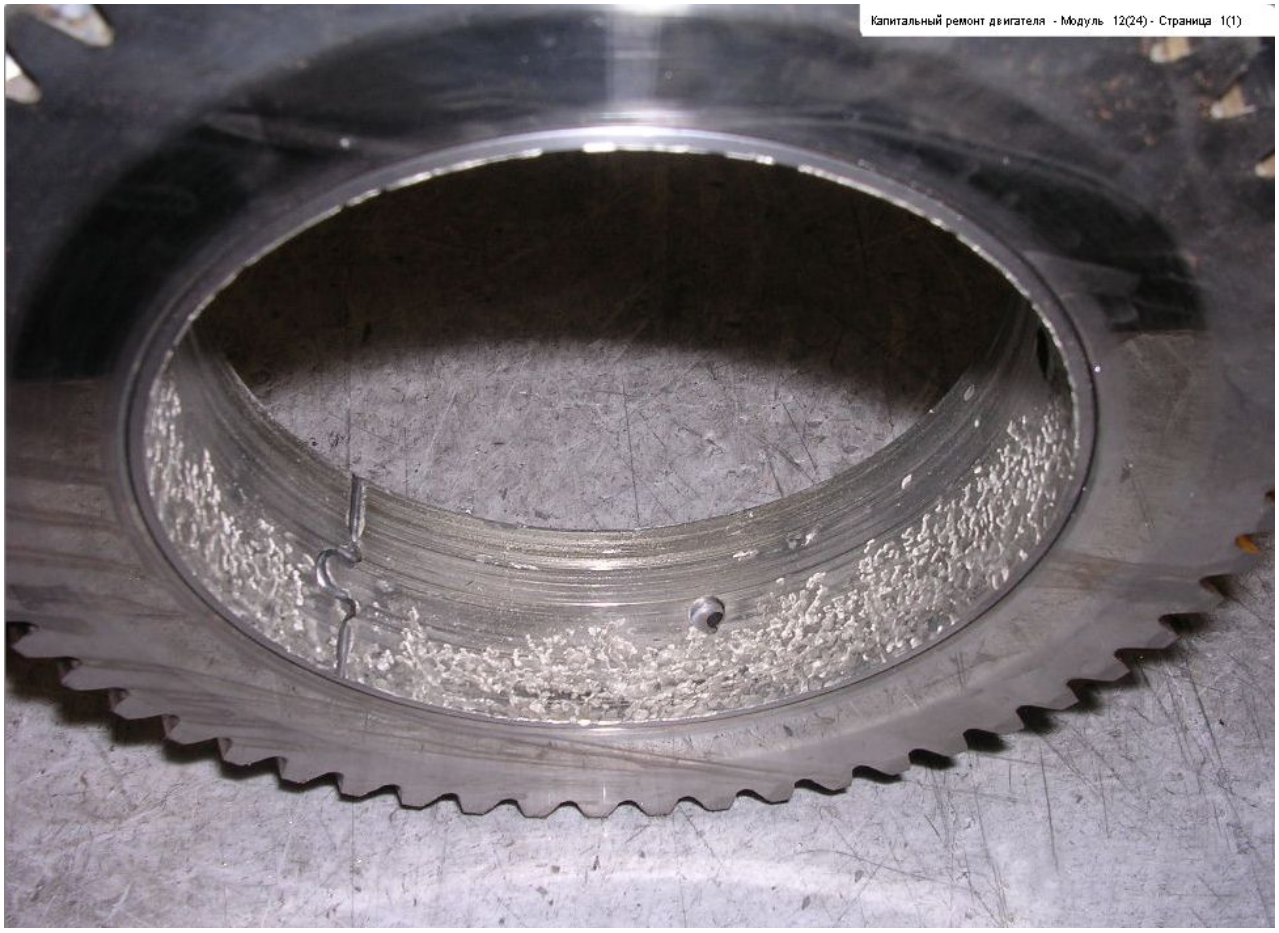

6.Attēls

Kā sauc šo detaļu un kāda rakstura bojājumus varam konstatēt?

_____

_____

_____

Vai redzamie bojājumi pieļauj tālāku ekspluatāciju?_____

_____

_____

_____

_____

_____

_____

_____

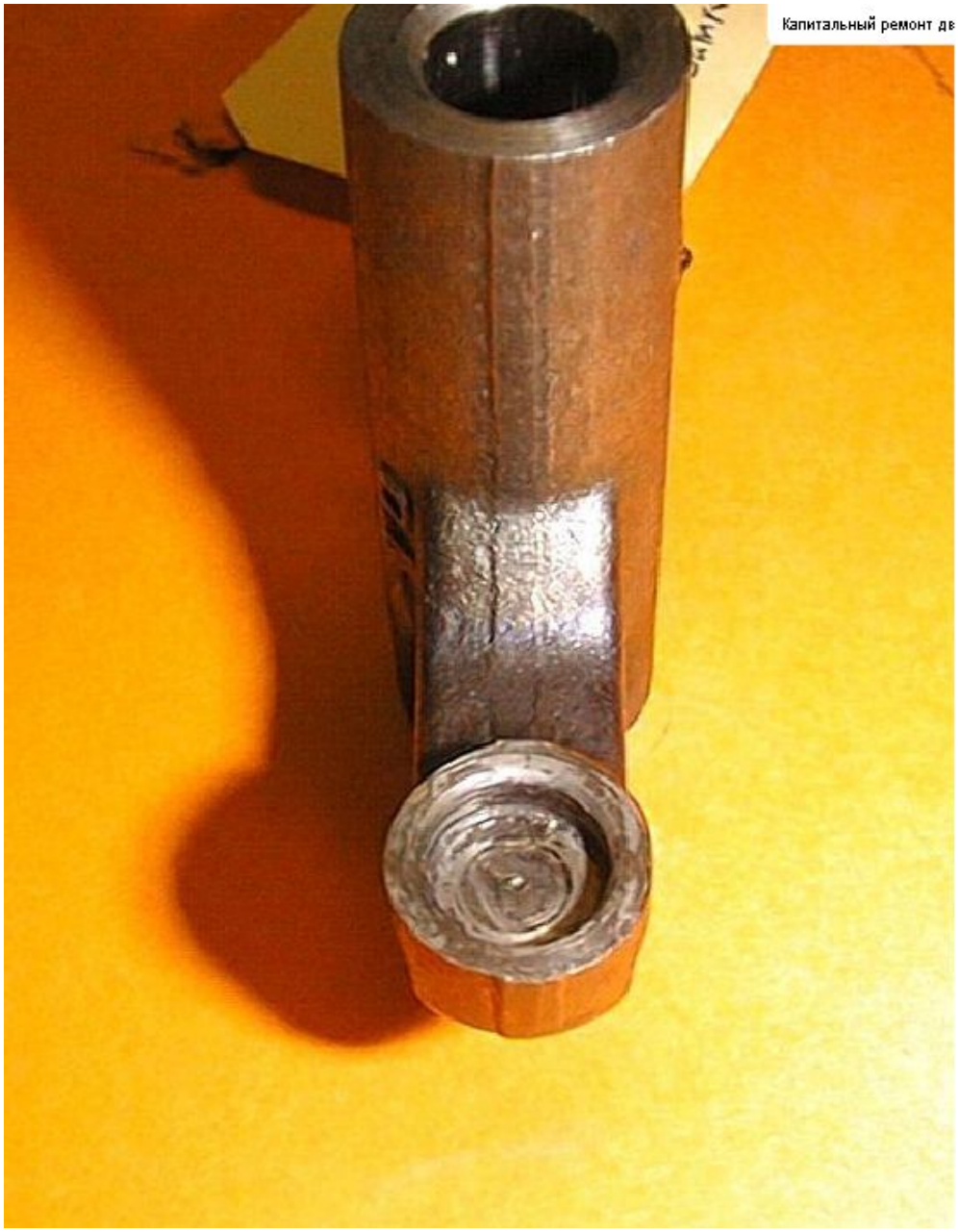

7.Attēls

Kā sauc šo detaļu un kāda rakstura bojājumus varam konstatēt?

_____

_____

_____

Vai redzamie bojājumi pieļauj tālāku ekspluatāciju?_____

_____

_____

_____

_____

_____

_____

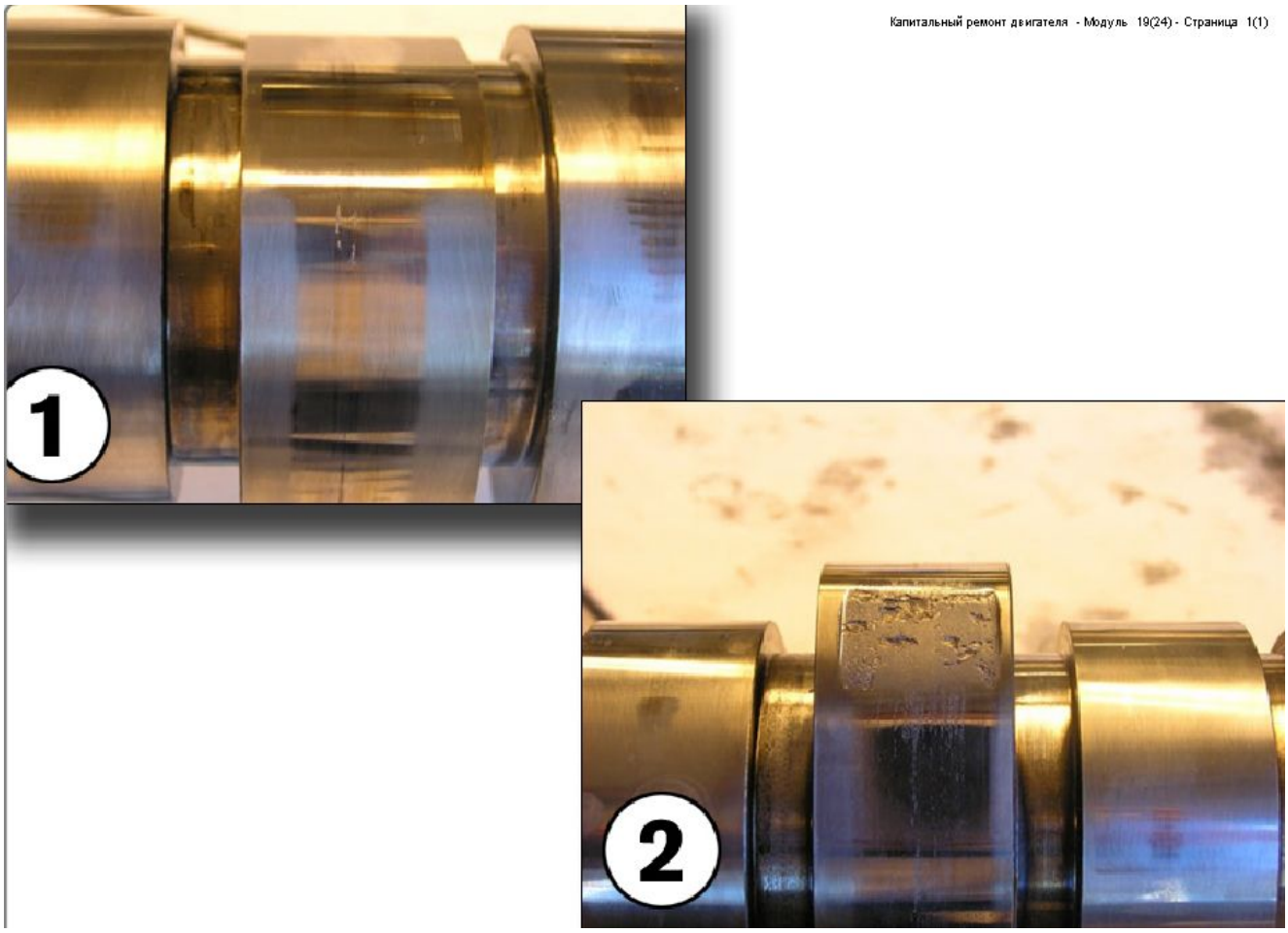

7.Attēls

Kā sauc šo detaļu un kāda rakstura bojājumus varam konstatēt?

_____

_____

_____

Vai redzamie bojājumi pieļauj tālāku ekspluatāciju?_____

_____

_____

_____

_____

_____

_____

_____

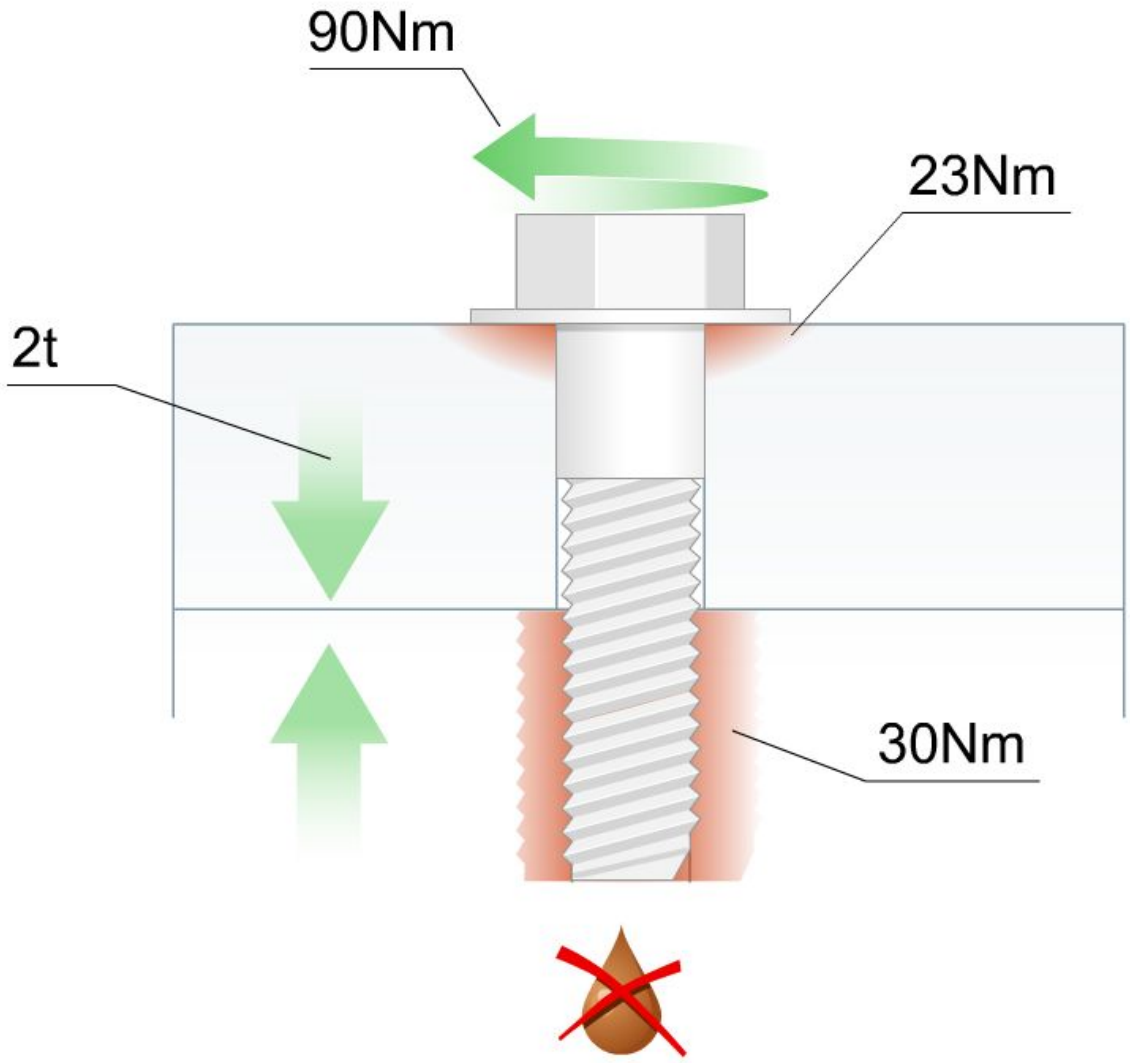

8.Attēls

Skaidrot , ko redzam zīmējumā un kāda nozīme uzskaitītām vērtībām?_____

_____

_____

_____

Kādēļ ir norāde, ka vītni nedrīkst eļļot?_____

_____

_____

_____

_____

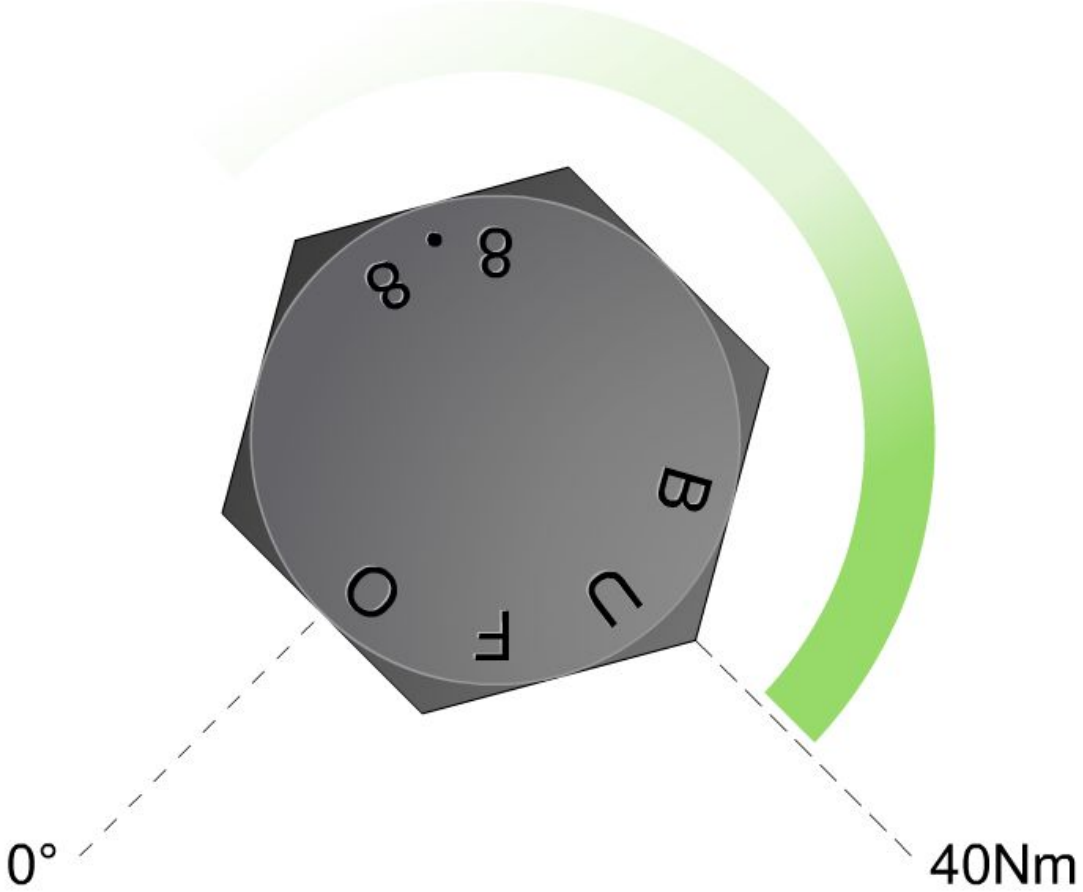

9.Attēls
Skaidrot zīmējumā skatāmo informāciju!_____

_____

_____

_____

_____

_____

_____

_____

_____